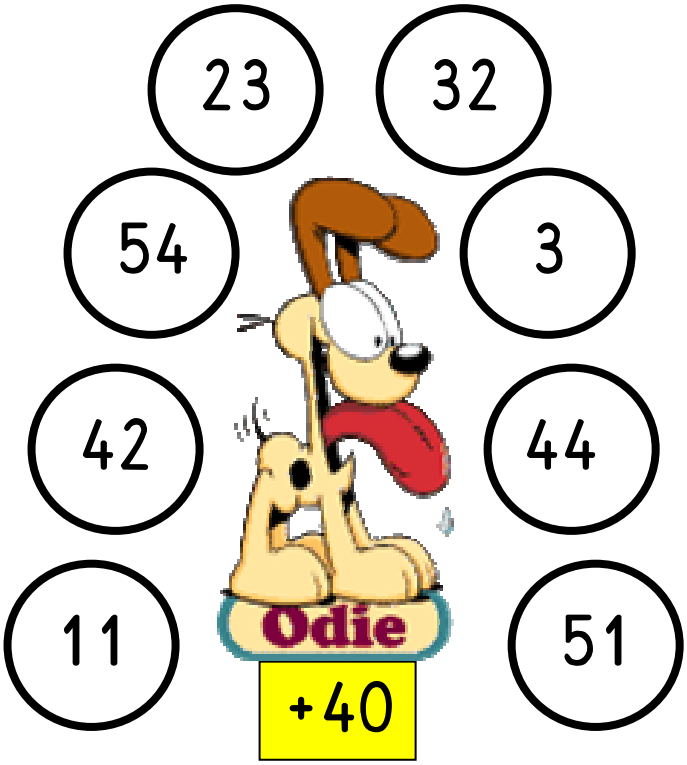

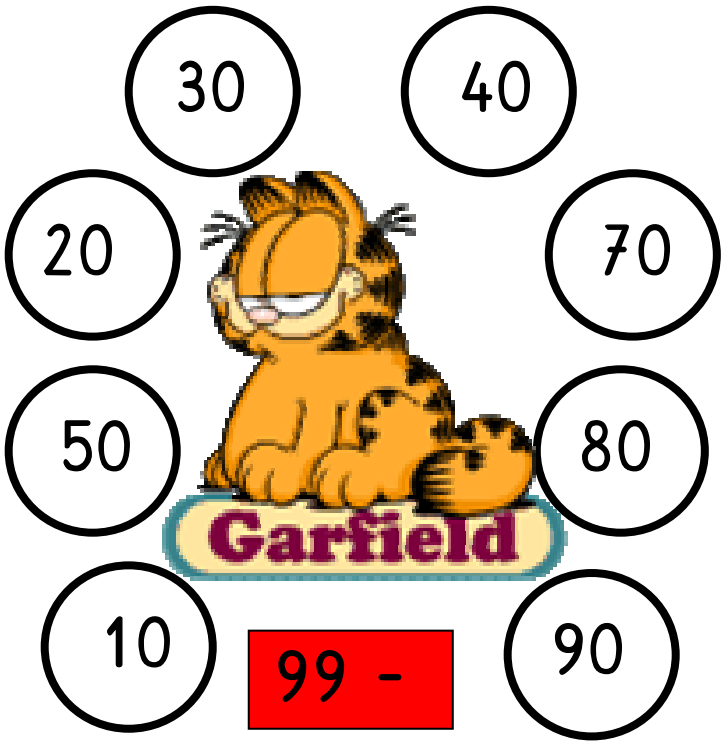

Rechne so im Heft:
11 + 40 =

Rechne so im Heft:
99 - 10 =

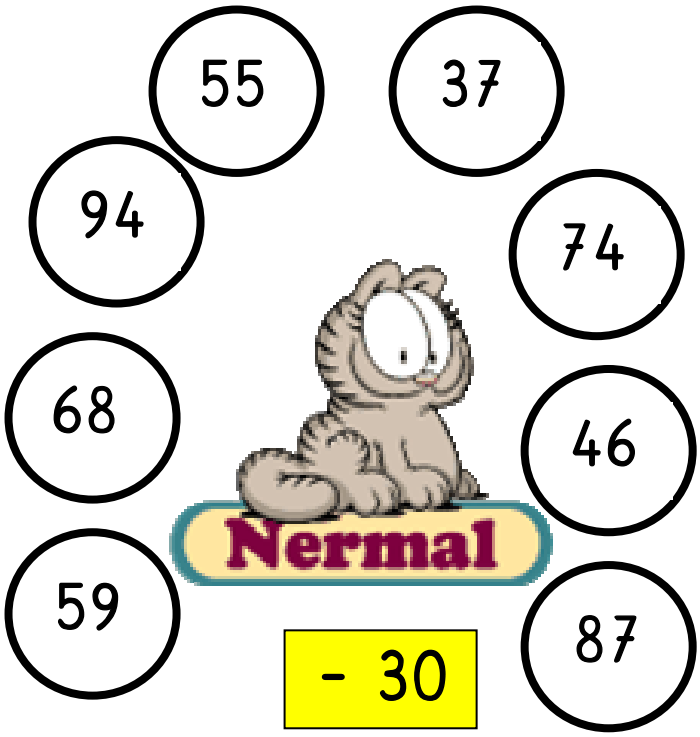

Rechne so im Heft:
59 - 30 =

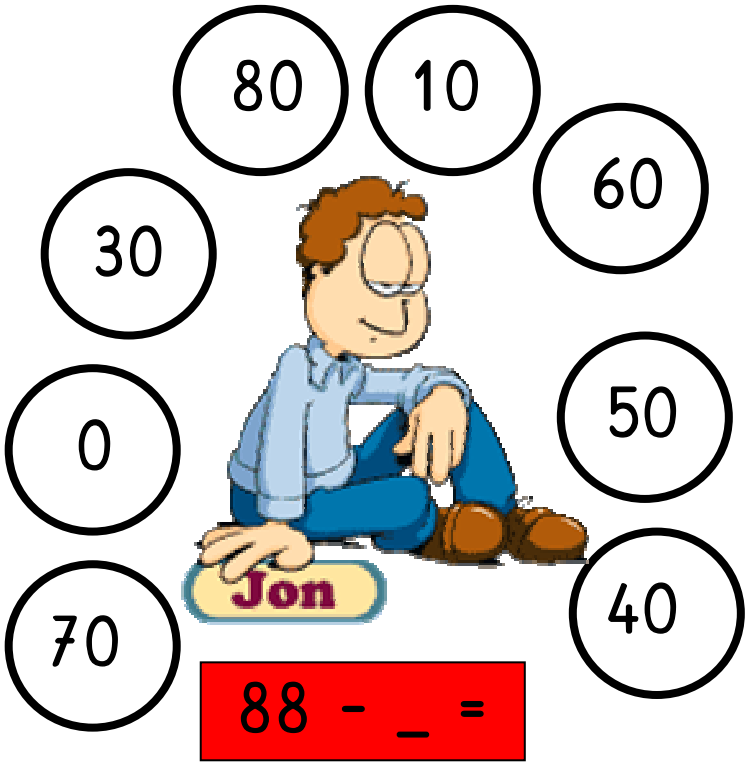

Rechne so im Heft:
88 - 70 =